Exercice GMO-IH-31

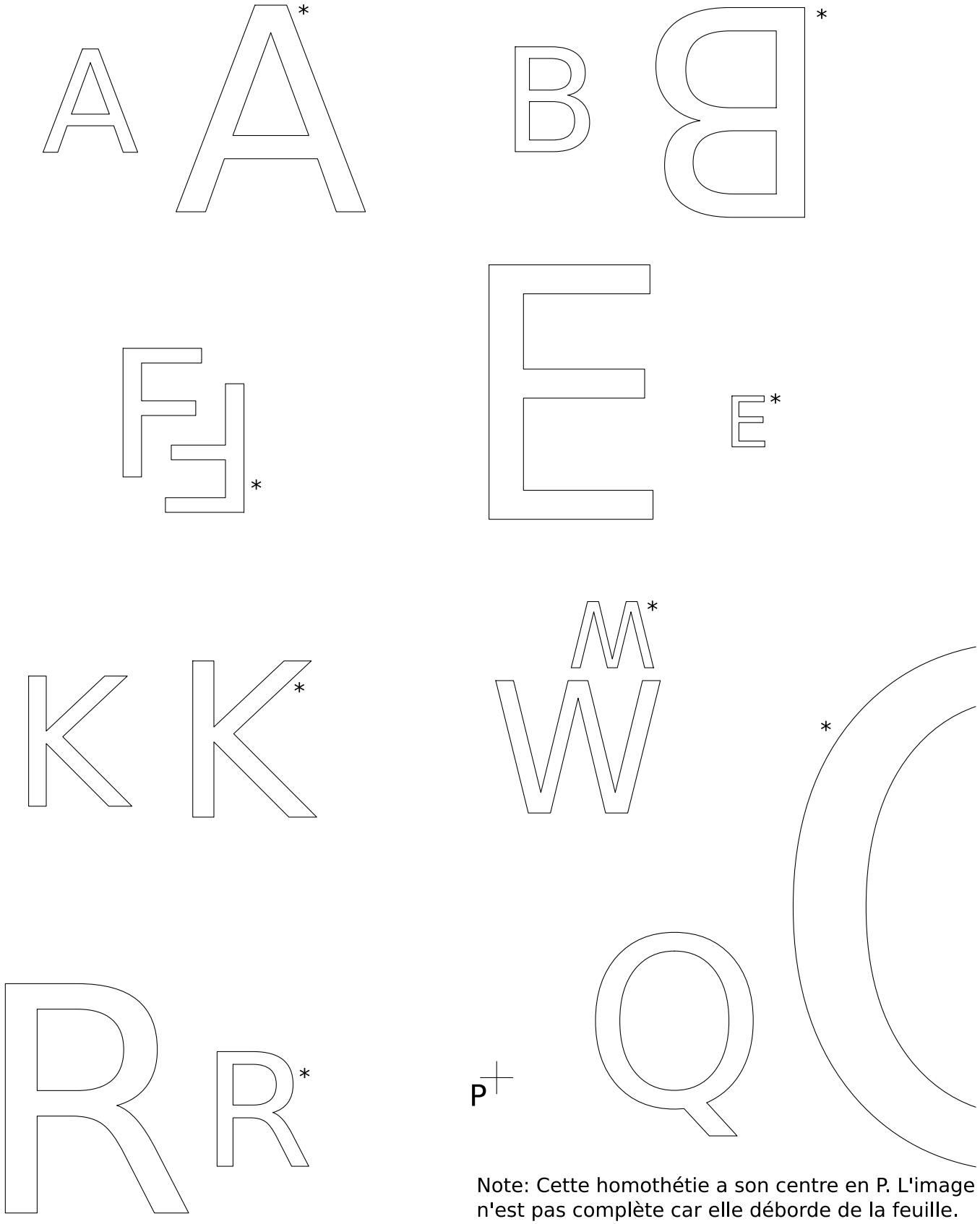

Ci-dessous tu trouves plusieurs figures avec leurs images créées par homothétie. Trouve le rapport de chacune de ces homothéties. Les images sont notées avec *.

Note: Cette homothétie a son centre en P. L'image n'est pas complète car elle déborde de la feuille.

Copyright © 2008 – Gabriele Mondada – www.ecoleaquarelle.ch
Distributed under the terms of the GNU Free Documentation License
Visit http://www.mondada.net/gabriele/school/